Учреждение образования
«БЕЛОРУССКИЙ ГОСУДАРСТВЕННЫЙ ТЕХНОЛОГИЧЕСКИЙ УНИВЕРСИТЕТ»

ПРОЕКЦИОННОЕ ЧЕРЧЕНИЕ

Учебно-методическое пособие по дисциплине
«Начертательная геометрия, инженерная и машинная графика»
для студентов механических специальностей

В 2-х частях

Часть 2

ИНДИВИДУАЛЬНЫЕ ЗАДАНИЯ ДЛЯ ПРАКТИЧЕСКИХ ЗАНЯТИЙ И САМОСТОЯТЕЛЬНОЙ РАБОТЫ СТУДЕНТОВ

Минск 2006

МЕТОДИЧЕСКИЕ УКАЗАНИЯ ПО ВЫПОЛНЕНИЮ ГРАФИЧЕСКИХ РАБОТ

Чертежи выполняются на листах чертежной бумаги формата А3 (297×420 мм). На каждом листе помещается рамка чертежа и основная надпись. Размеры рамки и основной надписи, а также текст основной надписи приведены ниже в разделе «Форматы». Текст основной надписи приводится на чертежах – примерах выполнения заданий [1].

Варианты индивидуальных заданий по каждой задаче выбираются согласно порядковому номеру журнала учебных занятий.

Чертежи выполняются в заданном масштабе, компоновка изображений должна быть равномерной в пределах формата листа и занимать не менее 75% рабочей площади листа. Все линии проводятся карандашом с помощью чертежных инструментов. Толщина и размеры линий берутся в соответствии с ГОСТ 2.303–68. Все надписи на чертежах должны быть выполнены шрифтом в соответствии с ГОСТ 2.304–81.

Изучение раздела «Проекционное черчение» рекомендуется проводить в следующем порядке:

1. Ознакомиться с условием задачи и указаниями по ее выполнению.
2. Изучить соответствующий материал по теме и ответить на вопросы для самоконтроля [1].
3. Изучить правила выполнения графических работ.
4. Выполнить чертеж в той последовательности, которая приведена в методических указаниях, внимательно ознакомившись с примером выполнения чертежа данной задачи [1].

Форматы

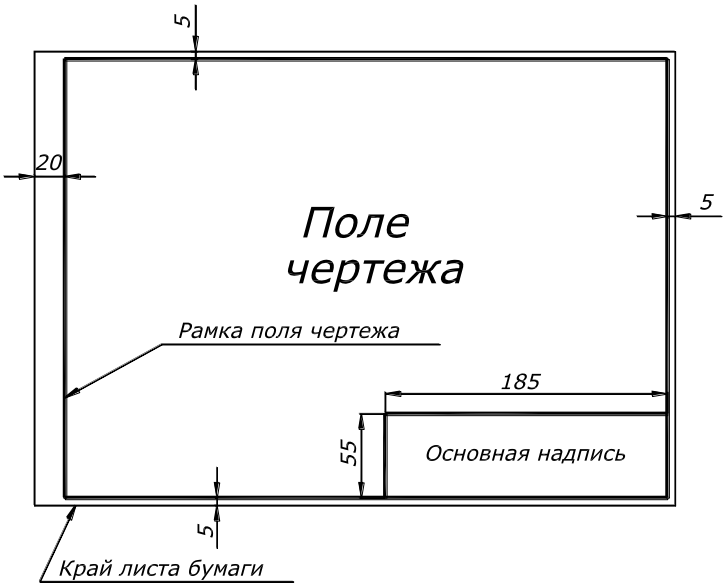

Рис. 1. Расположение рамок и основной надписи на чертеже (формат А3 и выше)

Форматы листов чертежей определяют размеры внешней рамки, выполняемой тонкой линией. Внутренняя рамка формата листа проводится толстой линией на расстояниях, указанных на рис. 1

ГОСТ 2.301–68 устанавливает следующие основные форматы чертежей и их обозначения:

Обозначение формата	Размеры сторон формата, мм
А0	841×1189
А1	594×841
А2	420×594
А3	297×420
А4	210×297

При необходимости допускается применять формат А5 с размерами 148×210 мм.

Наибольший основной формат А0, площадь которого равна 1 м^2, определяет размеры других основных форматов: каждый последующий формат получается путем деления предыдущего формата на две равные части параллельно меньшей стороне.

Допускается применение дополнительных форматов, образованных увеличением коротких сторон основных форматов на величину, кратную их размерам (таблица производных форматов помещена в ГОСТ 2.301–68).

На каждом листе выполняется рамка, ограничивающая рабочее поле чертежа. Линии этой рамки проводят сплошной толстой линией от верхней, правой и нижней сторон внешней рамки на 5 мм и на 20 мм от левой (рис. 1).

Основная надпись

Основную надпись чертежа располагают в правом нижнем углу формата. На листах формата А4 основную надпись располагают вдоль короткой стороны листа.

Основная надпись выполняется сплошной толстой и сплошной тонкой линией.

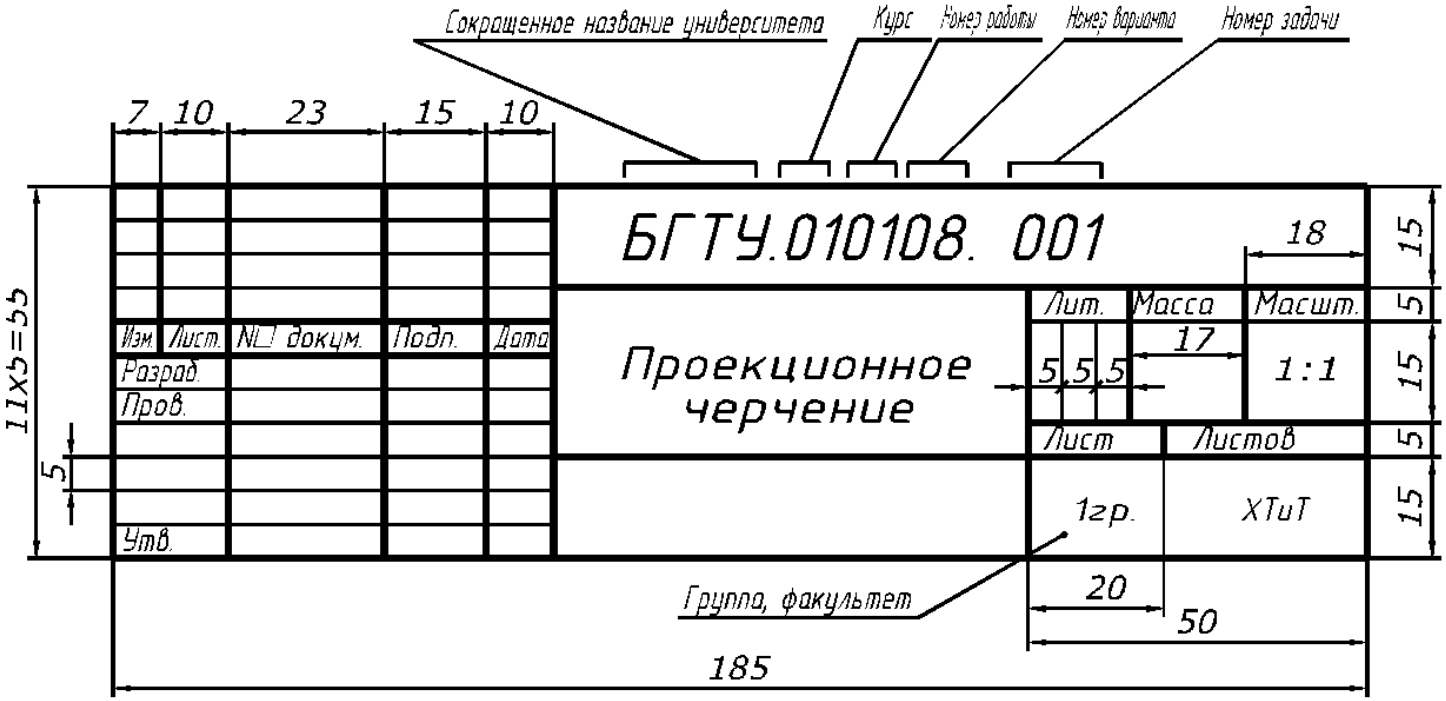

Рис. 2. Размеры основной надписи и порядок заполнения

Форма, размеры и порядок заполнения основной надписи на учебных чертежах приведены на рис. 2 (ГОСТ 2.104–68, форма 1).

Масштабы

Масштаб – это отношение линейных размеров изображения на чертеже к его действительным размерам.

ГОСТ 2.302–68 устанавливает масштабы изображений на чертежах, которые должны выбираться из следующего ряда:

Масштабы уменьшения	1 : 2; 1 : 2,5; 1 : 4; 1 : 5; 1 : 10; 1 : 15; 1 : 20 и т. д.
Натуральная величина	1 : 1
Масштабы увеличения	2 : 1; 2,5 : 1; 4 : 1; 5 : 1; 10 : 1; 15 : 1; 20 : 1 и т. д.

Масштаб, который указывается в основной надписи чертежа, обозначают по типу 1 : 1; 1 : 2; 2 : 1 и т. д. Масштаб отдельного изображения на чертеже, отличающийся от указанного в основной надписи, помещают в скобках за надписью, относящейся к изображению. Например: А(2 : 1); А–А(5 : 1).

Линии

ГОСТ 2.303–68 устанавливает начертание, толщину и основное назначение линий, используемых при выполнении чертежей.

Толщина сплошной основной линии *S* должна быть в пределах от 0,5 до 1,4 мм в зависимости от величины и сложности изображения, а также от формата чертежа. Наименование линий, начертание, толщина по отношению к толщине основной линии и основные назначения приведены в табл. 1.

Таблица 1

Типы линий, применяемых на чертеже, их размеры и основное назначение

Наименование и начертание линий	Толщина по отношению к толщине основной линии	Основное назначение линий
Сплошная толстая основная 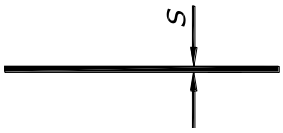	*S*	Линии видимого контура Линии контура сечения (вынесенного и входящего в состав разреза) Линии перехода видимые
Сплошная тонкая	От *S*/3 до *S*/2	Линии размерные и выносные Линии штриховки Линии контура наложенного сечения Линии-выноски и полки линий-выносок Линии для изображения пограничных деталей («обстановка») Линии ограничения выносных элементов Линии построения характерных точек Линии перехода воображаемые

Сплошная волнистая	От $S/3$ до $S/2$	Линии обрыва Линии разграничения вида и разреза
Штриховая 2 - 5	От $S/3$ до $S/2$	Линии невидимого контура Линии перехода невидимые
Штрихпунктирная тонкая 3...5	От $S/3$ до $S/2$	Линии осевые и центровые Линии сечений, являющиеся осями симметрии для наложенных или вынесенных сечений
Штрихпунктирная утолщенная 3...8 3...4	От $S/2$ до $^2/_3S$	Линии изображения элементов, расположенных перед секущей плоскостью («наложенная проекция»)
Разомкнутая 8...20	От S до $1^1/_2S$	Линии сечений
Сплошная тонкая с изломами	От $S/3$ до $S/2$	Длинные линии обрыва
Штрихпунктирная с двумя точками 4...6 5...30	От $S/3$ до $S/2$	Линии сгиба на развертках Линии для изображения частей изделий в крайних или промежуточных положениях

Длину штрихов в штриховых и штрихпунктирных линиях следует выбирать в зависимости от величины изображения. Штрихи в одной и той же линии должны быть приблизительно одинаковой длины. Штриховые и штрихпунктирные линии должны пересекаться и заканчиваться штрихами. Штрихпунктирные линии, применяемые в качестве центровых, следует заменять сплошными тонкими

линиями, если диаметр окружности или размеры других геометрических фигур в изображении менее 12 мм.

Шрифты

Надписи, наносимые на чертежи и другие технические документы, должны выполняться стандартным шрифтом. Чертежные шрифты для всех отраслей промышленности устанавливает ГОСТ 2.304–81.

Основным параметром шрифта является его размер *h* – высота прописных букв в миллиметрах, измеренная по перпендикуляру к основанию строки. На чертежах следует применять следующие размеры шрифта: 2,5; 3,5; 5; 7; 10; 14; 20; 28; 40. Высота строчных (малых) букв равна 2/3 высоты прописных букв, что примерно соответствует последующему меньшему размеру шрифта. Например, для шрифта 5 мм высота строчных букв будет составлять 3,5 мм.

На чертежах, выполненных карандашом, размер шрифта должен быть не менее 3,5 мм. Можно использовать шрифты или без наклона, или с наклоном около 75° к основанию строки. В последнем случае размер шрифта измеряется также по перпендикуляру к основанию строки.

Перед нанесением надписей рекомендуется выполнить на чертеже разметку в виде сетки из тонких параллельных линий, проведенных на расстоянии *h* (высоты шрифта) друг от друга, и нескольких линий, задающих наклон шрифта, т. е. расположенных под углом 75° к первым двум линиям.

Расстояние между словами должно быть не менее ширины одной буквы шрифта данного размера.

Толщина обводки букв и цифр должна составлять примерно *S*/2 (половину толщины основной линии).

Принятые размеры надписей должны быть одинаковыми для данного чертежа.

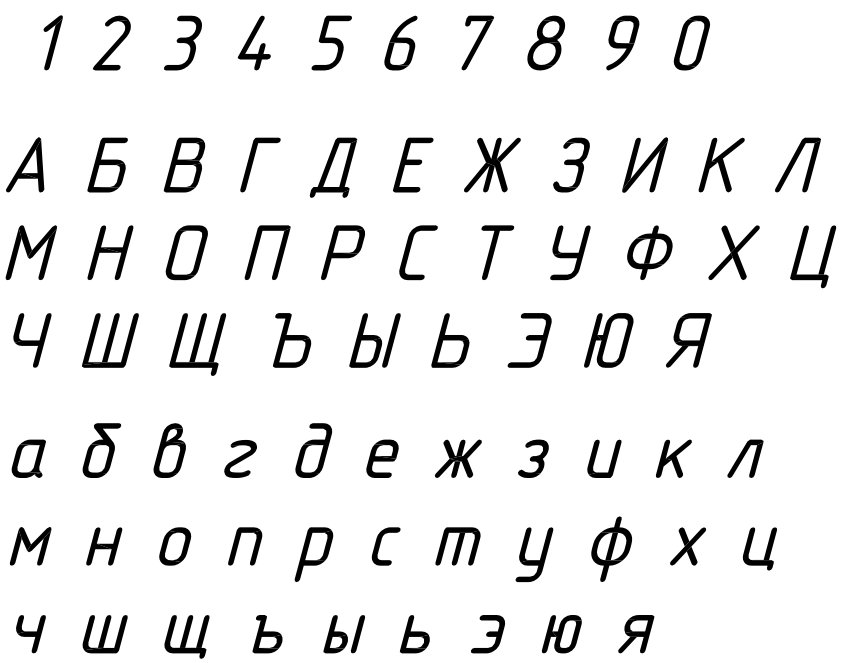

Рис. 3. Шрифт типа Б (ГОСТ 2.304–81)

Начертание букв русского алфавита и цифр должно соответствовать рис. 3.

ЗАДАЧА 1

По наглядному изображению детали построить три основных вида (спереди, сверху, слева), нанести размеры. Варианты индивидуальных заданий приведены на с. 9–16.

Указания по выполнению задачи:

1. Изучить правила построения основных, дополнительных и местных видов [1, с. 4–7; 2], обратив особое внимание на расположение видов, проекционную связь между изображениями.
2. Внимательно ознакомиться с конструкцией детали по ее наглядному изображению и определить основные геометрические тела, из которых она состоит.
3. Выбрать главный вид детали, учитывая ее геометрическую форму, и рациональное размещение всех видов на поле чертежа.
4. Построить три основных вида детали, соблюдая проекционную связь и равномерно используя поле чертежа. Невидимый контур детали показать штриховыми линиями.
5. Нанести размеры детали в соответствии с требованиями и правилами, изложенными в [1, с. 45–48; 3].

Пример выполнения чертежа детали представлен на рис. 10 пособия [1].

Варианты индивидуальных заданий для задачи 1

1	2
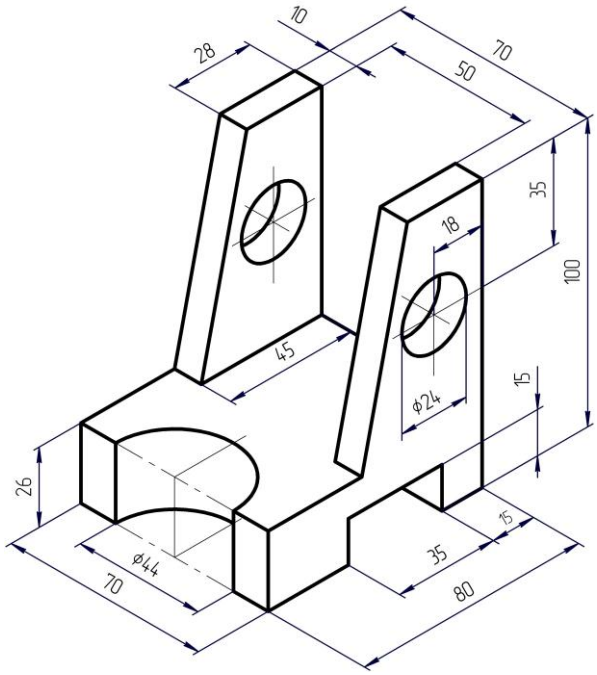	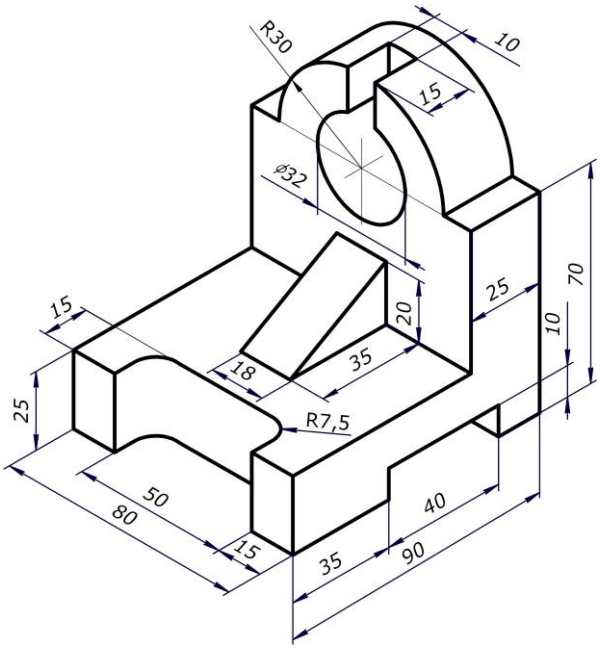

3

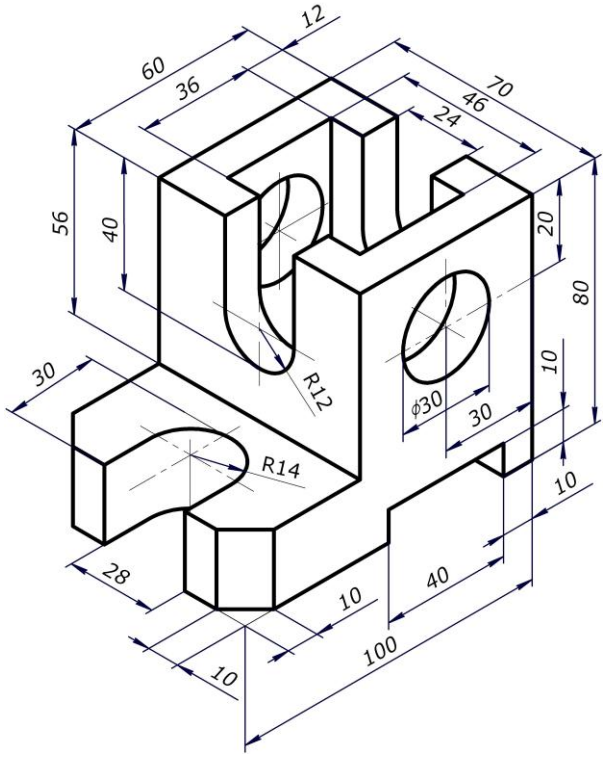
12
60
36
70
46
24
56
40
20
80
10
30
R12
ϕ30
30
R14
10
28
10
40
10
100

4

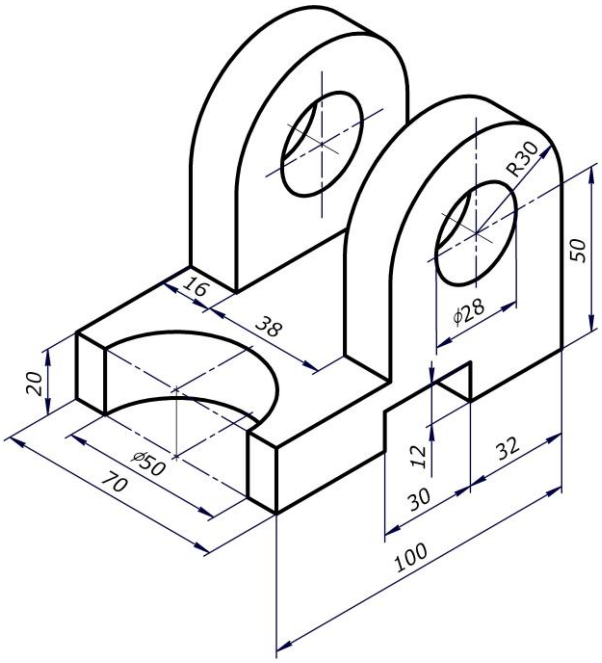
R30
50
16
38
ϕ28
20
ϕ50
70
12
32
30
100

5

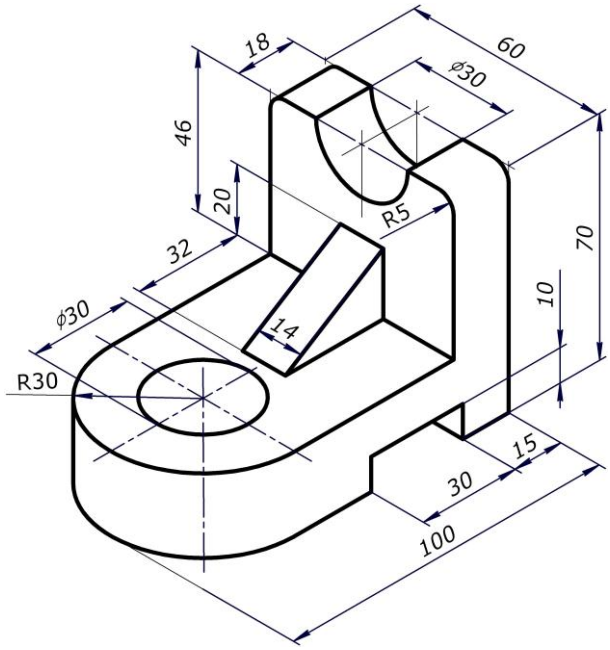
18
60
ϕ30
46
20
R5
70
32
10
ϕ30
14
R30
15
30
100

6

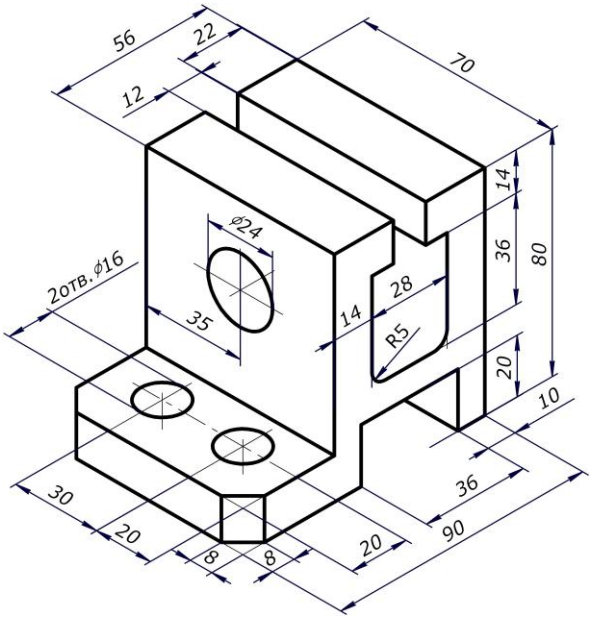
56
22
70
12
14
ϕ24
36
80
2отв.ϕ16
28
35
14
R5
20
10
30
36
20
8
8
20
90

7

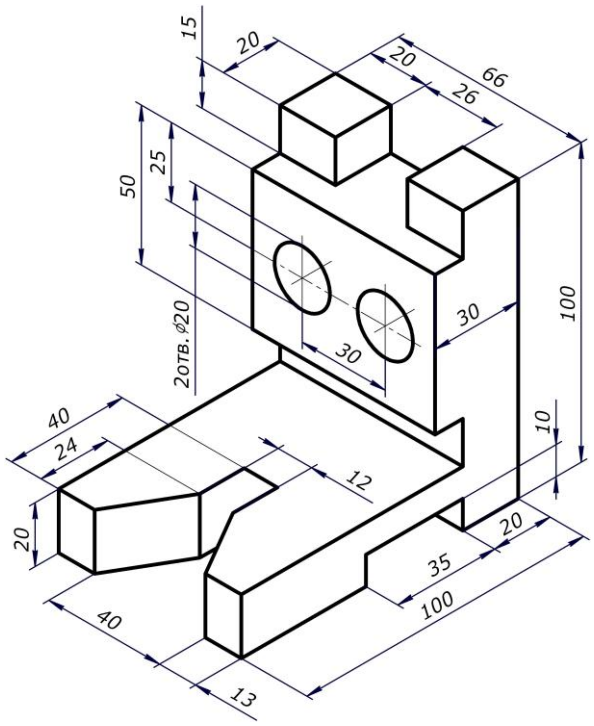
15
20
20
26
66
50
25
2отв. ϕ20
30
30
100
10
40
24
12
20
20
35
100
40
13

8

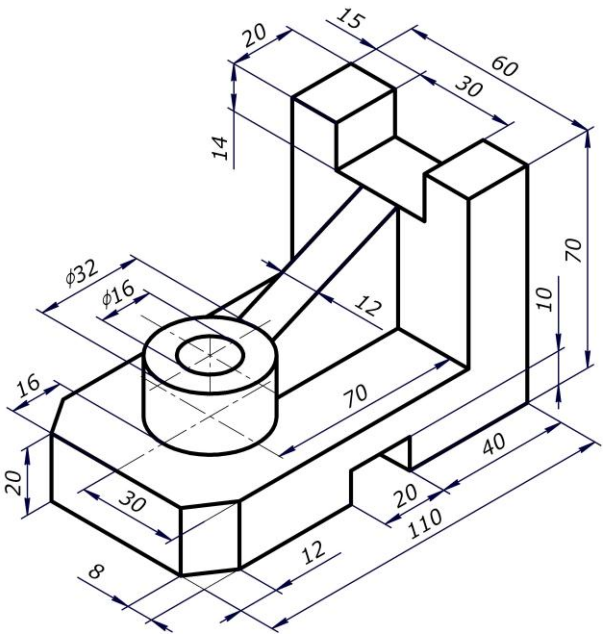
20
15
60
30
14
ϕ32
ϕ16
12
70
10
16
70
20
30
40
20
110
12
8

9

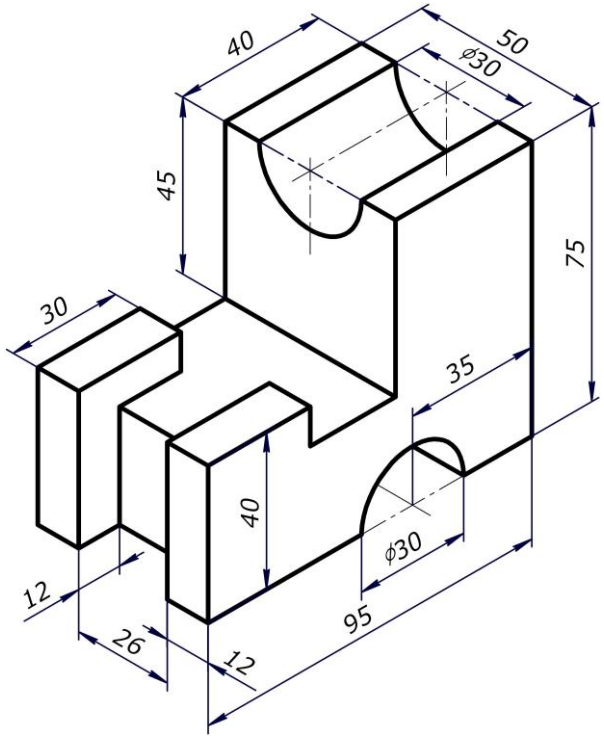
40
50
ϕ30
45
75
30
35
40
ϕ30
12
26
12
95

10

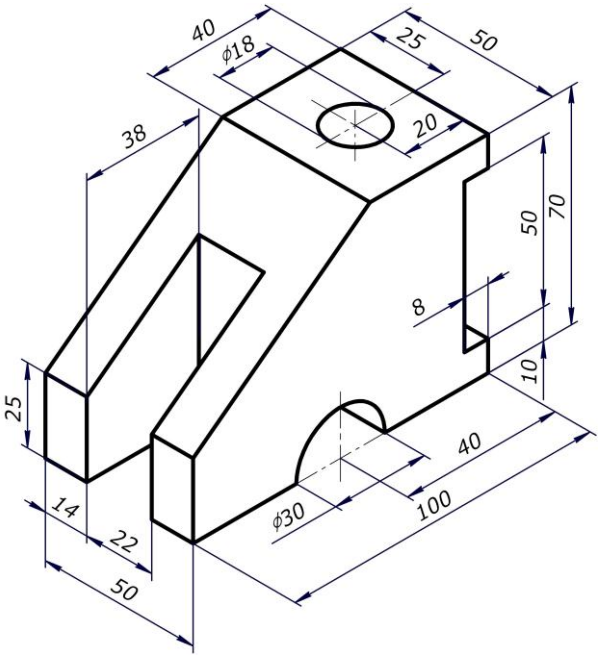
40
ϕ18
25
50
38
20
50
70
8
10
25
40
14
22
ϕ30
100
50

11

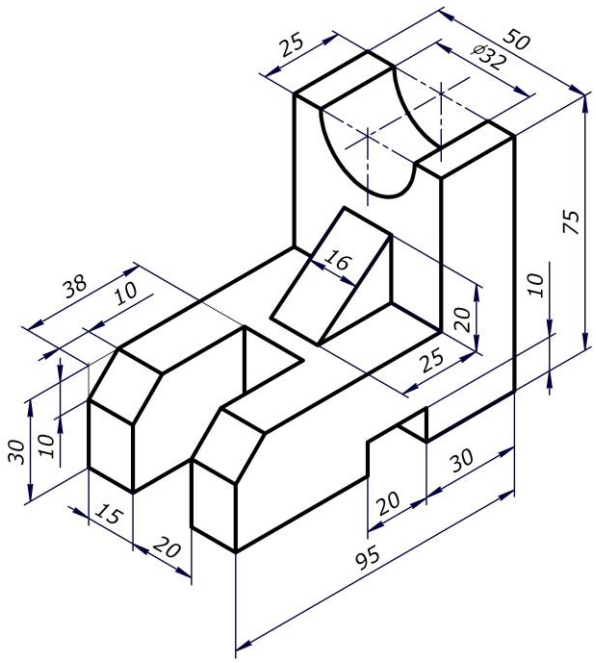
25
50
ϕ32
75
10
20
25
16
38
10
30
10
15
20
20
30
95

12

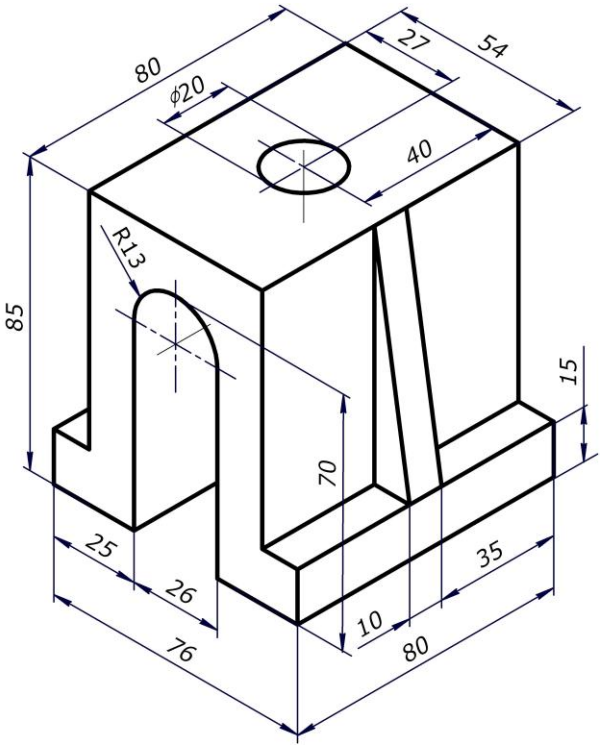
80
ϕ20
27
54
40
R13
85
15
70
25
26
35
10
76
80

13

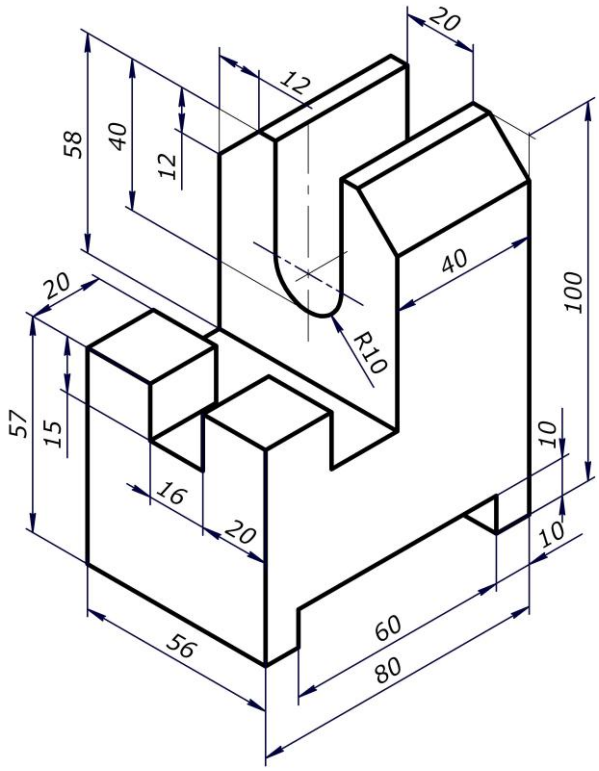
20
12
58
40
12
40
100
R10
20
57
15
16
20
10
10
56
60
80

14

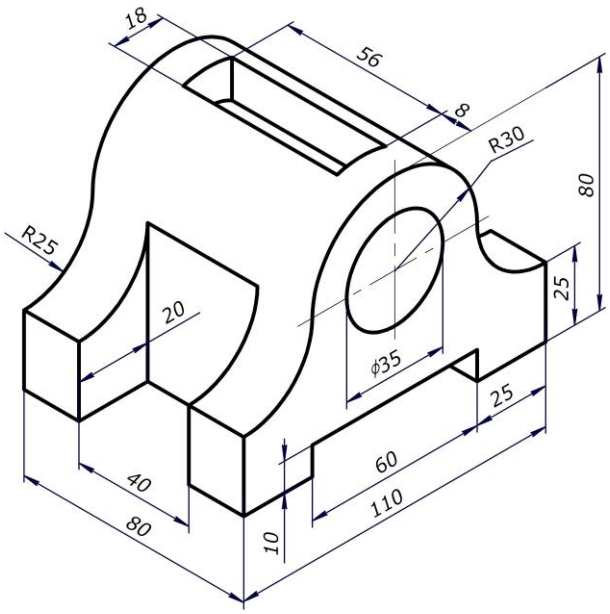
18
56
8
R30
80
R25
20
25
ϕ35
25
60
110
40
80
10

15

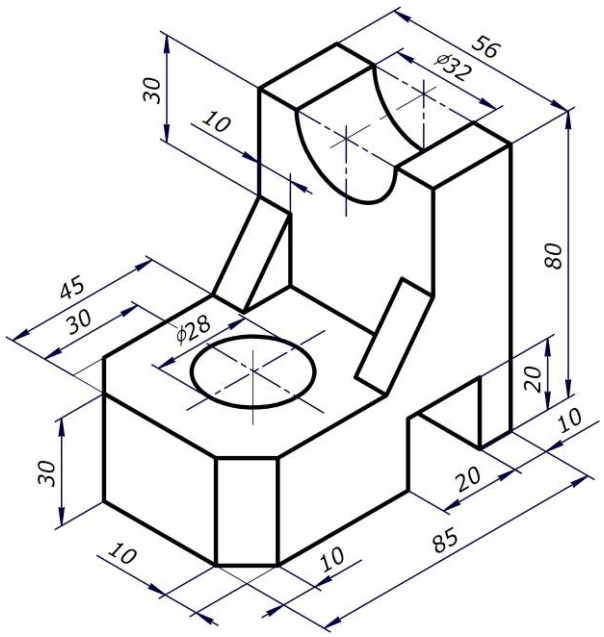
56
ϕ32
30
10
45
30
ϕ28
80
20
10
30
20
10
10
85

16

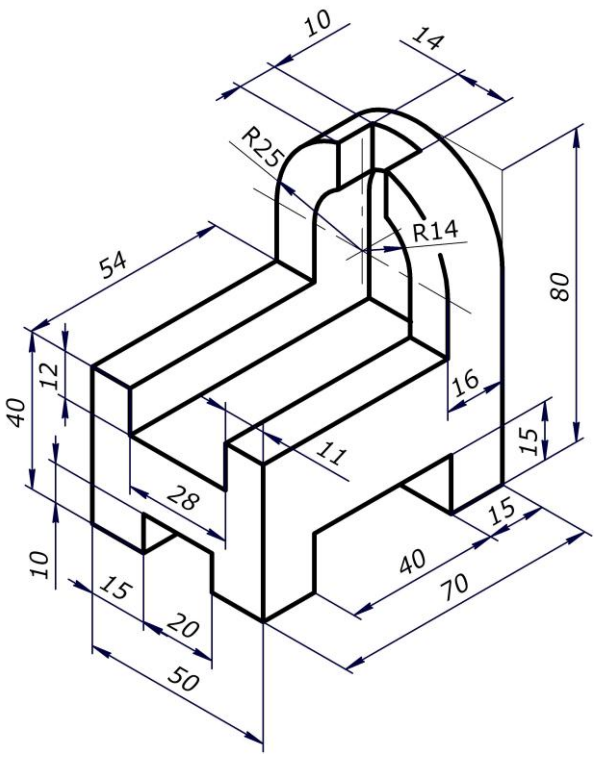
10
14
R25
R14
54
80
12
40
16
11
15
28
15
10
40
70
15
20
50

17

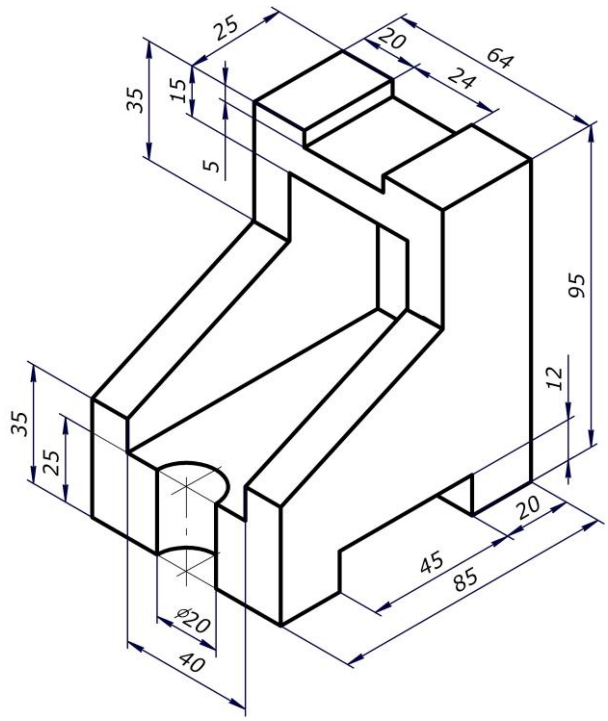
25
20
64
24
35
15
5
95
12
35
25
20
45
85
ϕ20
40

18

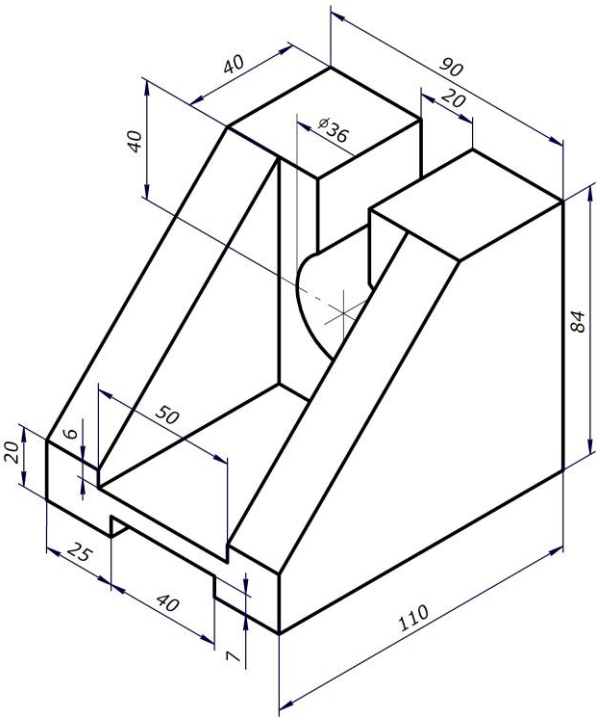
40
90
20
40
ϕ36
84
50
6
20
25
40
7
110

19

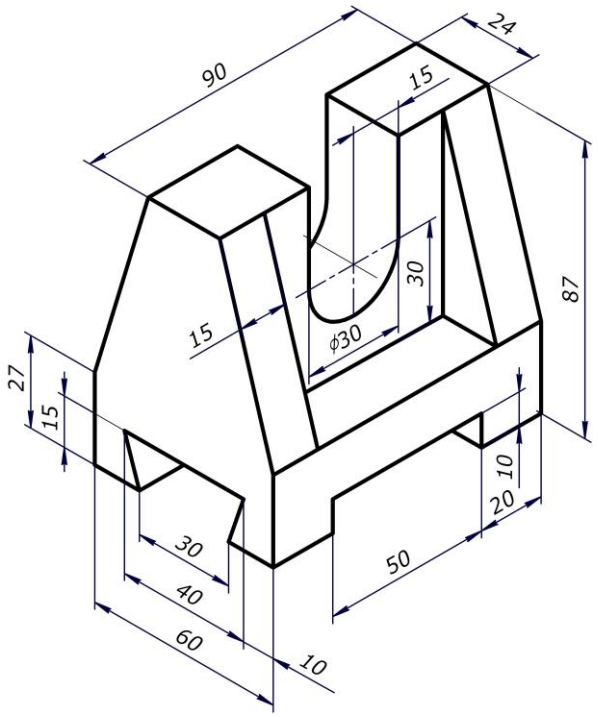
90
24
15
87
30
15
ϕ30
27
15
10
20
30
40
60
10
50

20

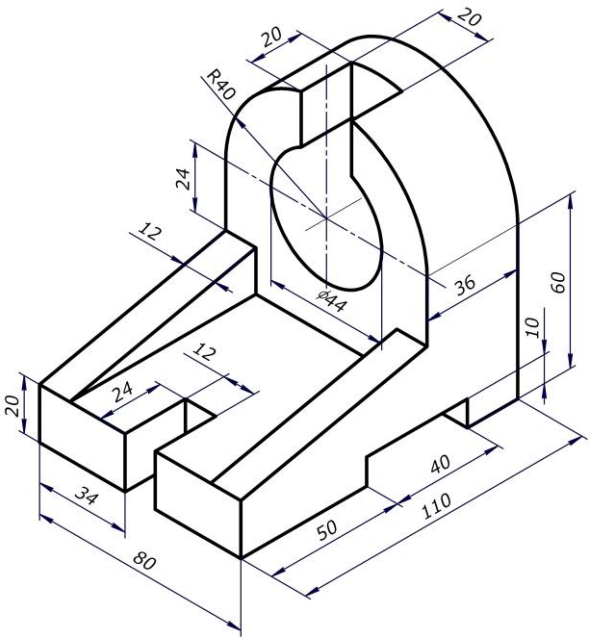
20
20
R40
24
12
ϕ44
36
60
10
12
24
20
40
34
50
110
80

21

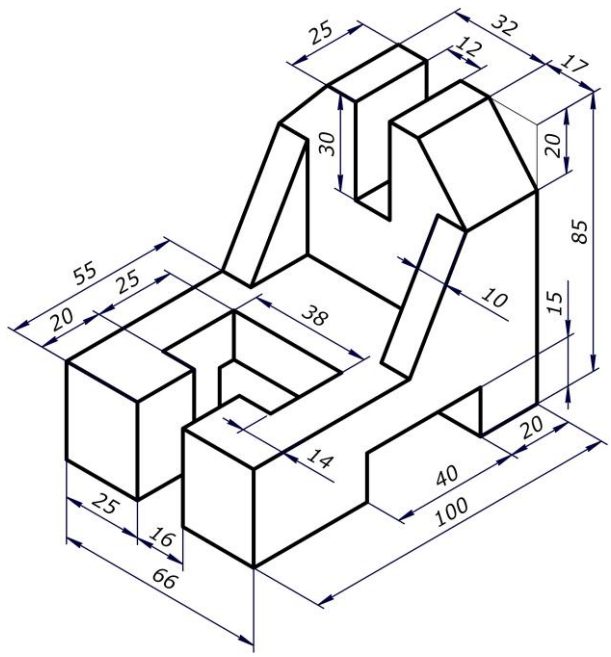
25
32
12
17
30
20
85
55
25
20
38
10
15
14
20
40
25
16
100
66

22

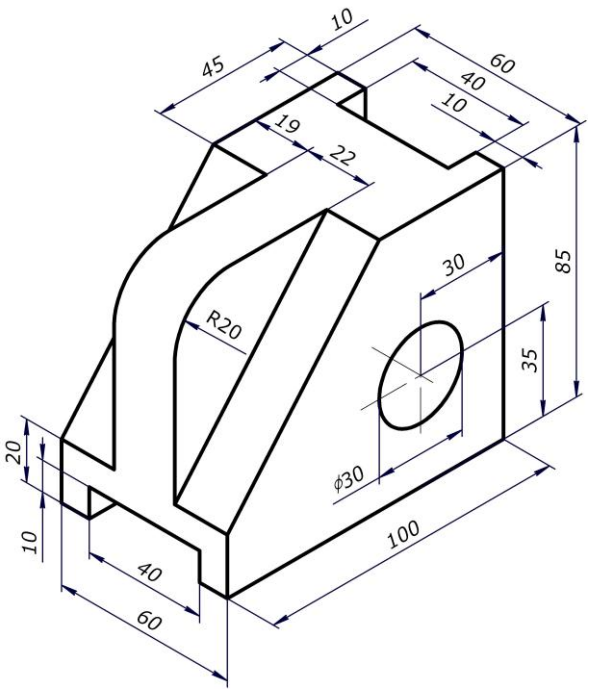
10
45
60
40
10
19
22
30
85
R20
35
20
ϕ30
10
100
40
60

23

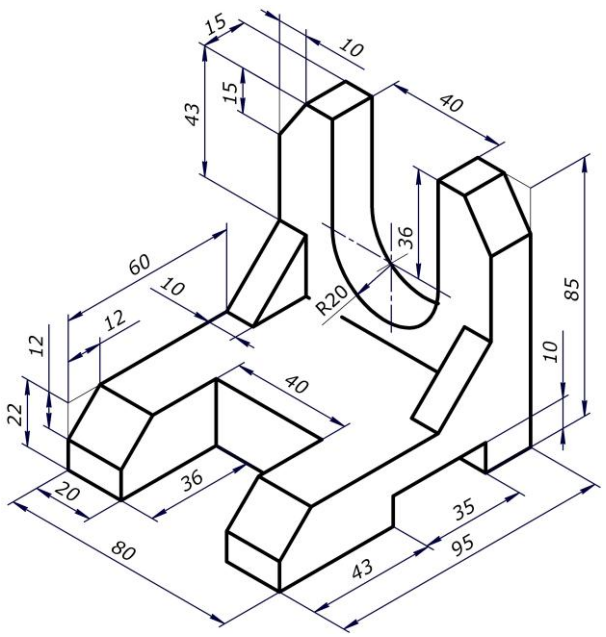
15
10
15
43
40
36
R20
60
10
12
12
22
40
85
10
20
36
35
80
43
95

24

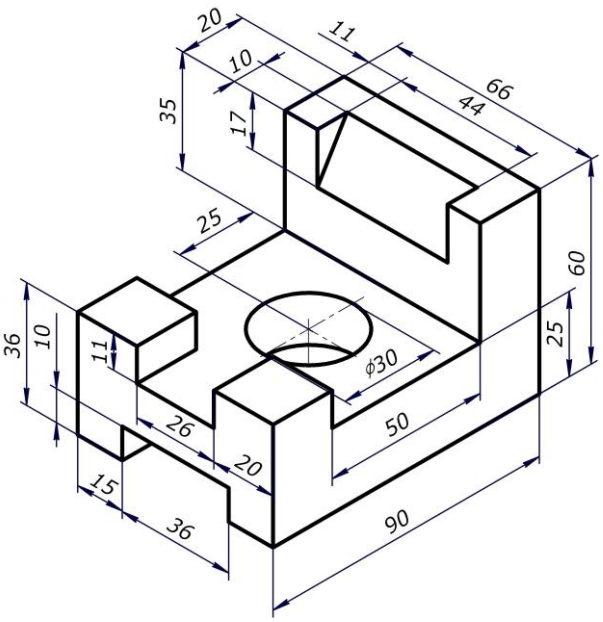
20
11
10
66
44
35
17
25
60
36
10
11
ϕ30
25
26
50
20
15
36
90

25

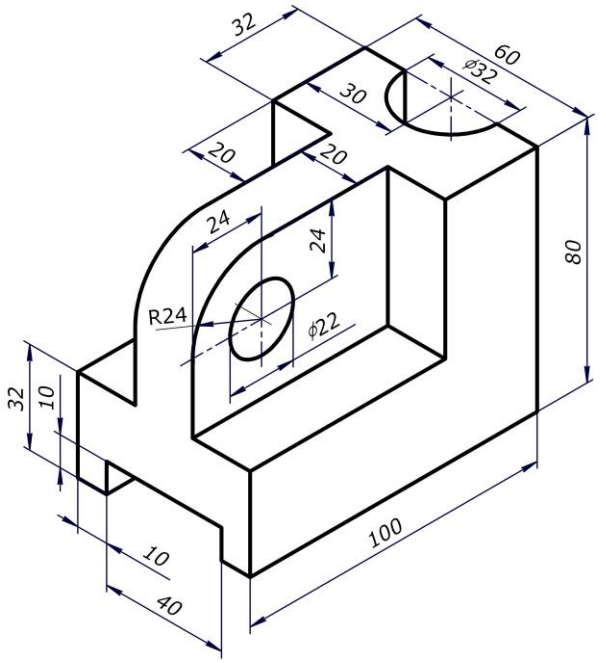
32
60
ϕ32
30
20
20
24
24
80
R24
ϕ22
32
10
10
40
100

26

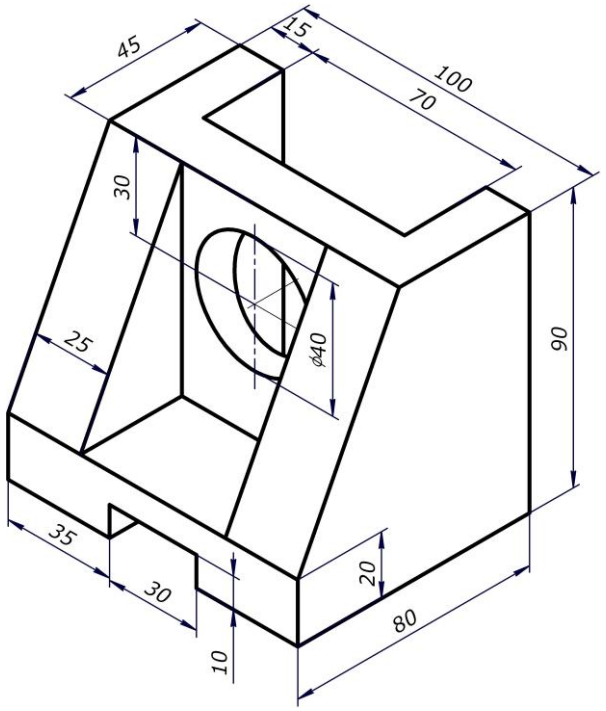
45
15
100
70
30
25
ϕ40
90
35
30
20
10
80

27

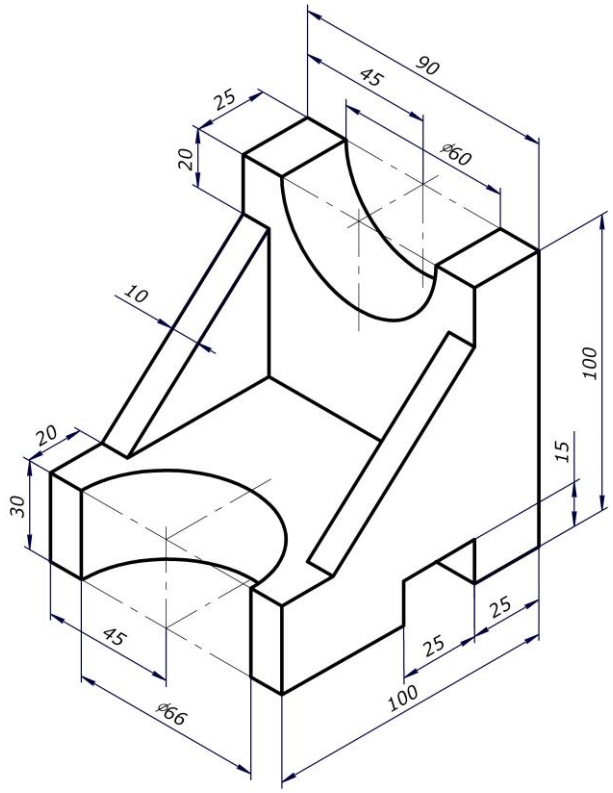
90
45
25
20
⌀60
10
100
20
15
30
25
25
45
100
⌀66

28

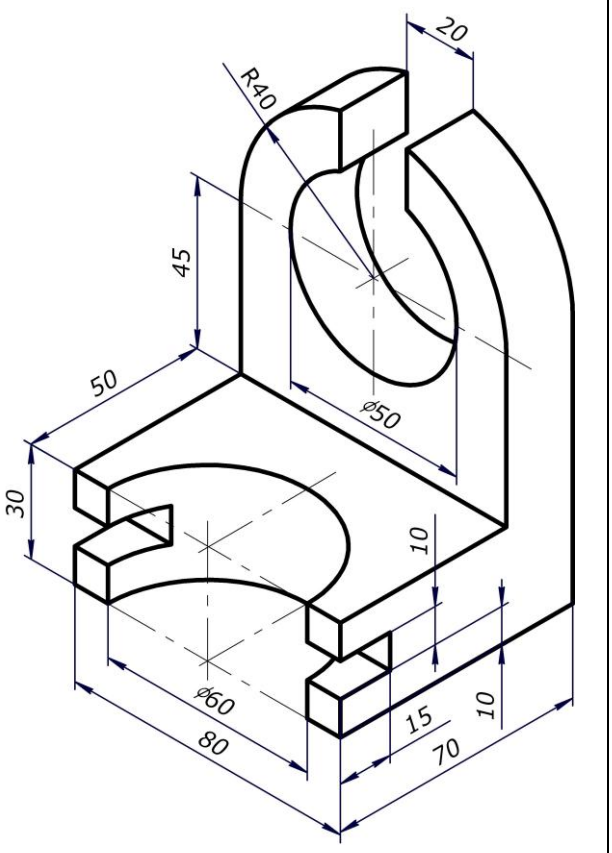
20
R40
45
50
⌀50
30
10
⌀60
15
10
80
70

29

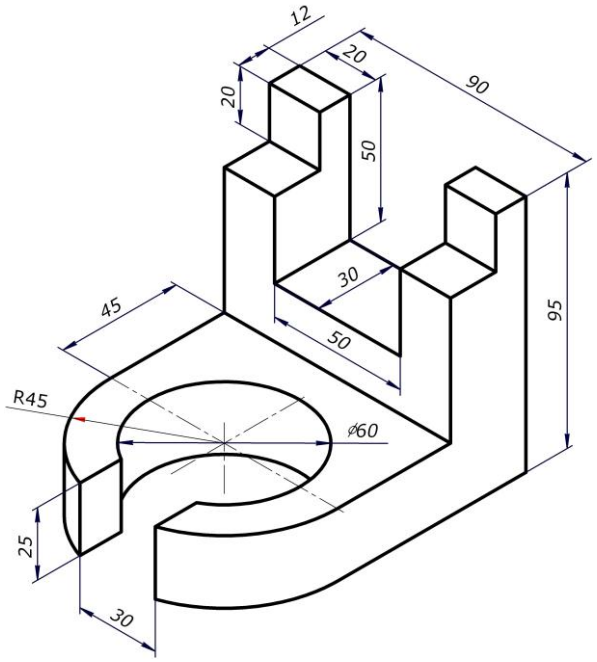
12
20
20
90
50
30
45
50
95
R45
⌀60
25
30

30

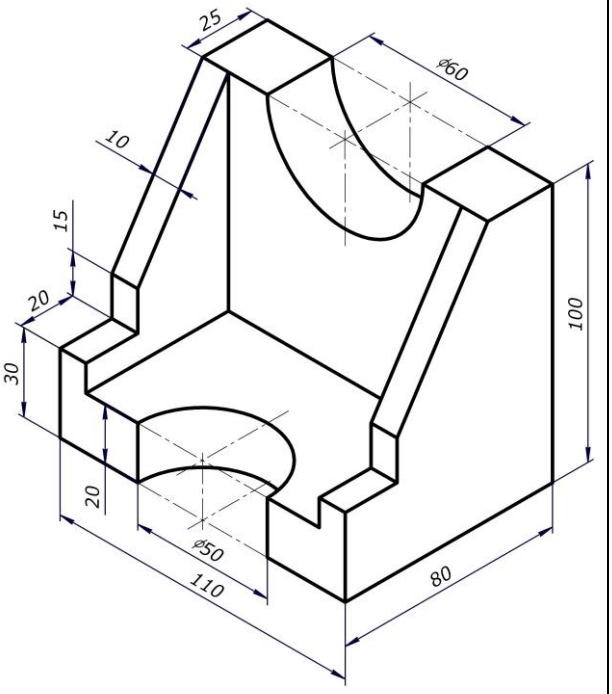
25
⌀60
10
15
20
100
30
20
⌀50
110
80

ЗАДАЧА 3

По двум видам детали (спереди и сверху) построить вид слева, выполнить на этих видах целесообразные простые разрезы, нанести размеры. Варианты индивидуальных заданий приведены на с. 25–32.

Указания по выполнению задачи:

1. Изучить правила выполнения и обозначения простых разрезов [1, с. 12–18].
2. Изучить заданные виды детали и мысленно представить себе ее внешнее и внутреннее строение.
3. Построить по заданным размерам в тонких линиях главный вид и вид сверху.
4. Построить вид слева в проекционной связи с заданными видами, применяя штриховые линии для изображения невидимого внутреннего контура детали.
5. Выполнить целесообразные простые разрезы, разместив их на соответствующих видах. Для симметричных изображений совместить половину вида с половиной разреза.
6. Нанести размеры детали, используя для этого все три проекции. При нанесении размеров руководствоваться правилами, изложенными в [1, с. 45–48].
7. Обвести линии видимого контура, включая окружности и другие кривые линии, мягким карандашом, толщина линий 0,8–1,0 мм.
8. Заполнить основную надпись и проверить правильность всех построений.

Пример выполнения чертежа представлен на рис. 28 пособия [1].

Варианты индивидуальных заданий для задачи 3

1

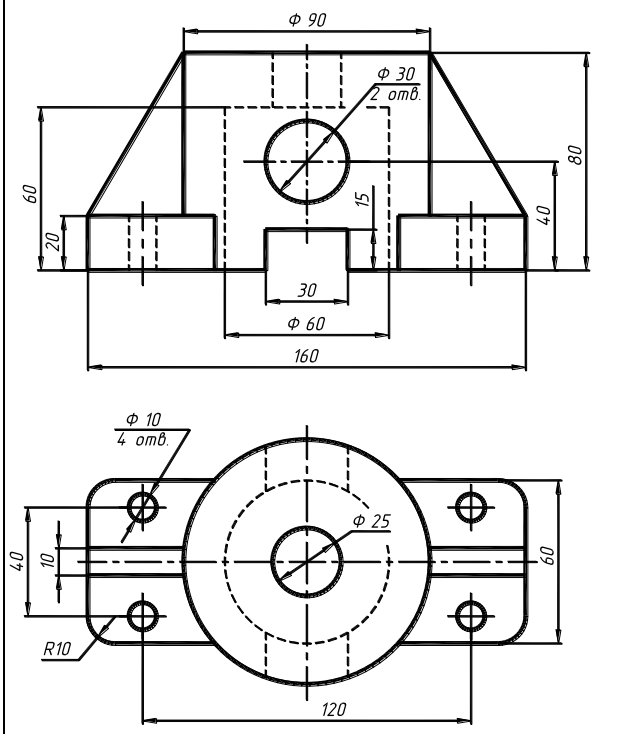

2

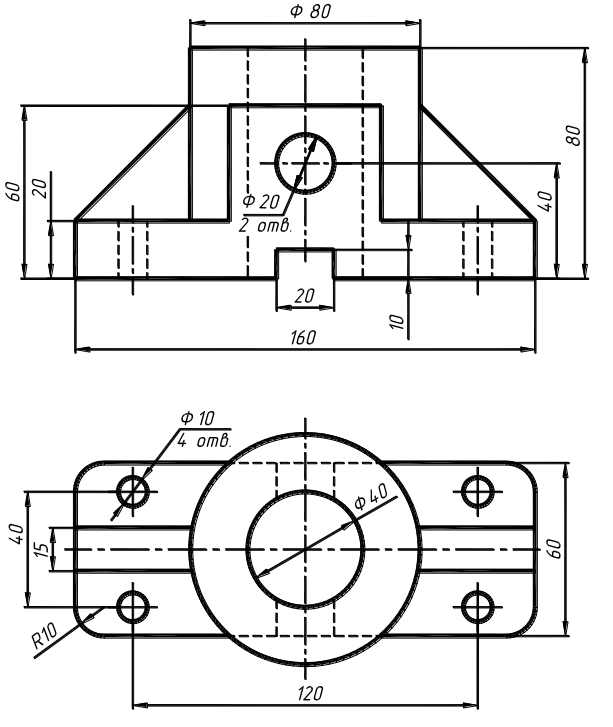

3

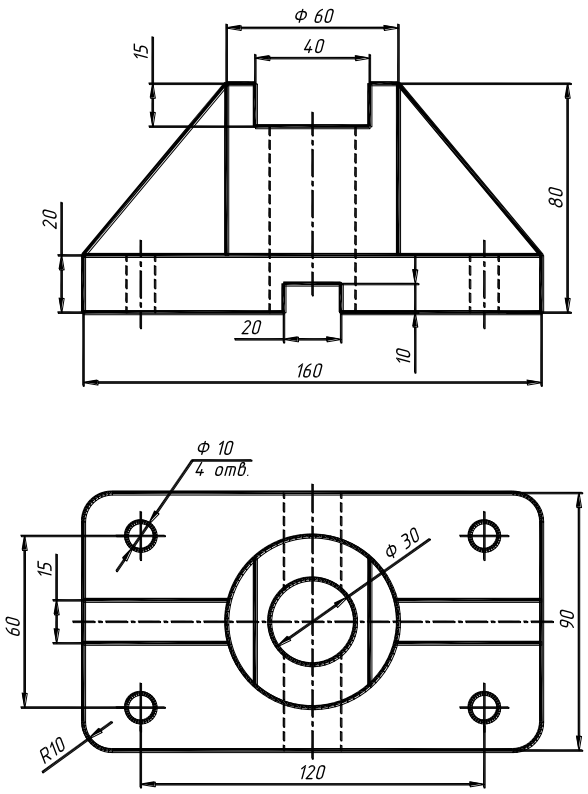
Ф 60
40
15
20
80
20
10
160
Ф 10
4 отв.
Ф 30
15
60
90
R10
120

4

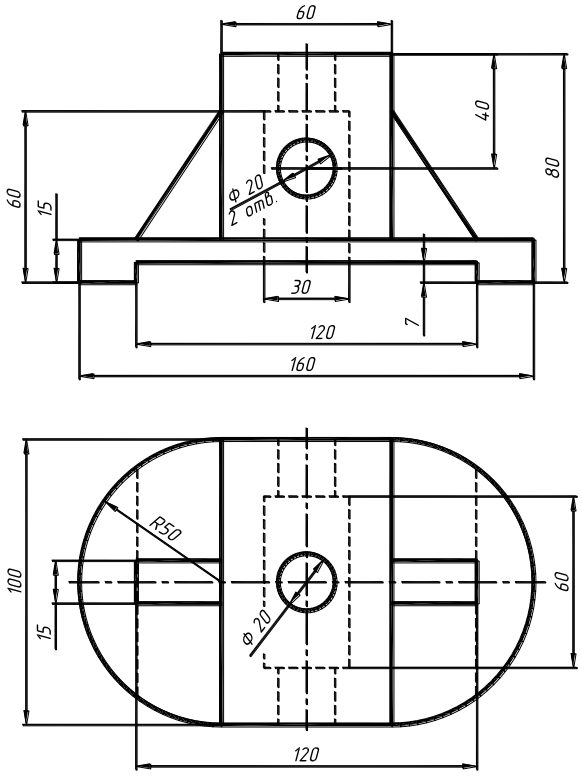
60
40
80
60
15
Ф 20
2 отв.
30
7
120
160
R50
100
15
Ф 20
60
120

5

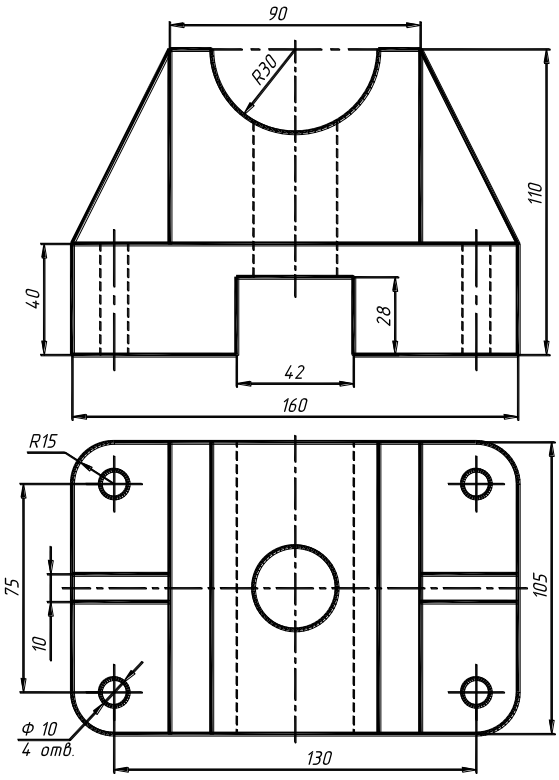
90
R30
110
40
28
42
160
R15
75
10
105
Ф 10
4 отв.
130

6

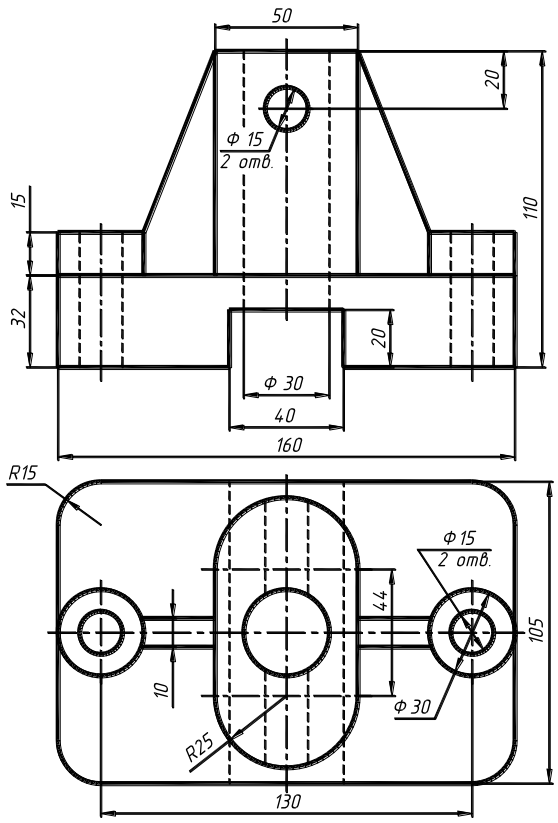
50
20
Ф 15
2 отв.
15
110
32
20
Ф 30
40
160
R15
Ф 15
2 отв.
44
105
10
Ф 30
R25
130

7

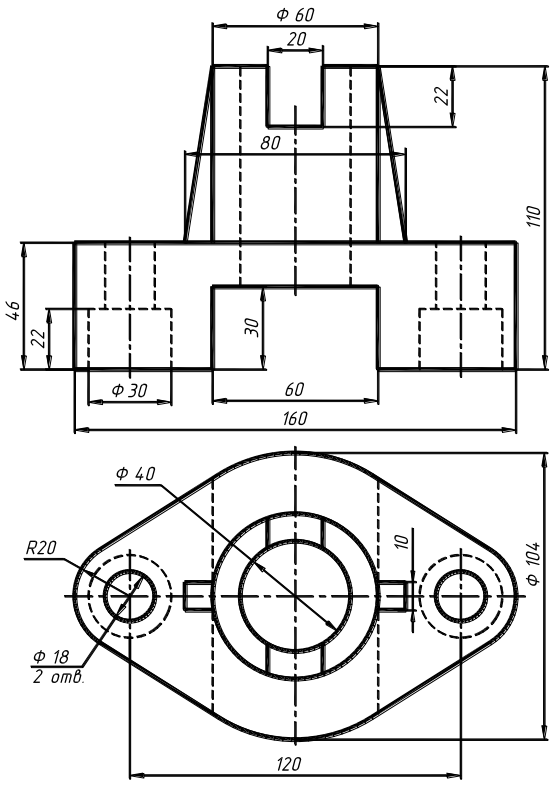
Ф 60
20
22
80
110
46
22
30
Ф 30
60
160
Ф 40
R20
10
Ф 104
Ф 18
2 отв.
120

8

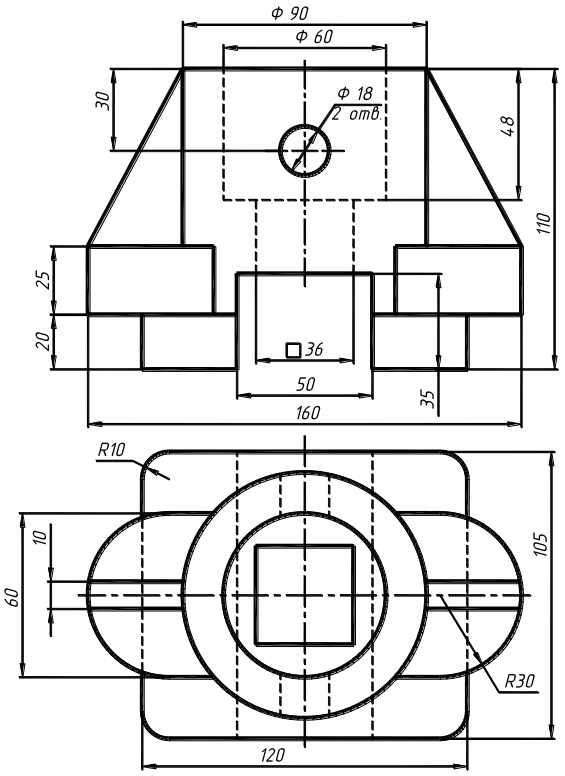
Ф 90
Ф 60
30
Ф 18
2 отв.
48
110
25
20
36
50
35
160
R10
10
60
105
R30
120

9

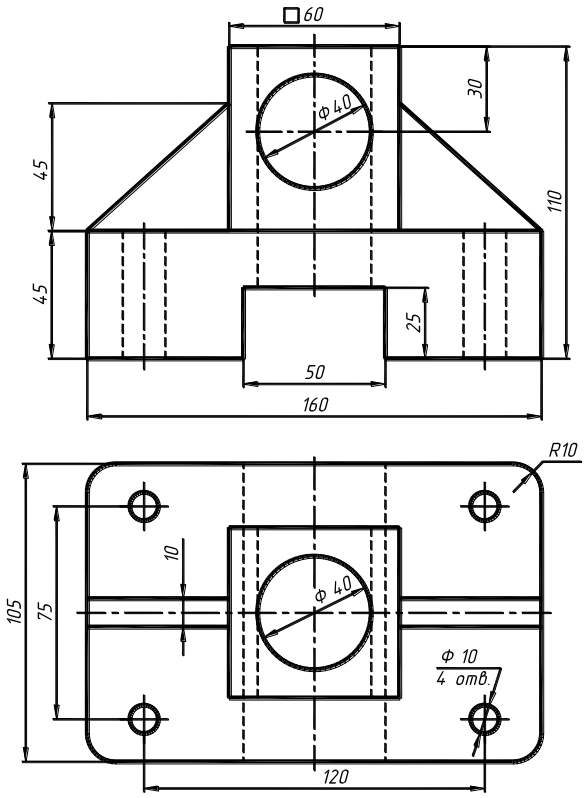
60
30
Ф 40
45
110
45
25
50
160
R10
10
105
75
Ф 40
Ф 10
4 отв.
120

10

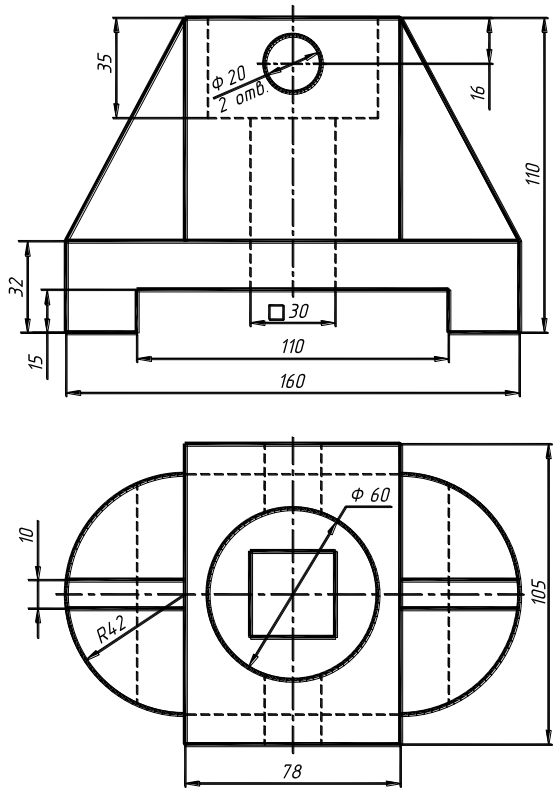
35
Ф 20
2 отв.
16
110
32
30
110
15
160
Ф 60
10
105
R42
78

11

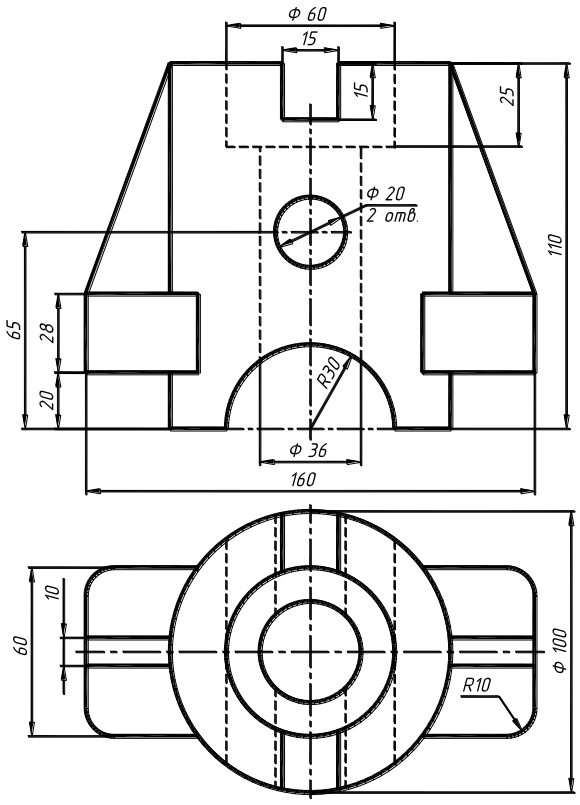
Ф 60
15
15
25
Ф 20
2 отв.
110
65
28
20
R30
Ф 36
160
10
60
Ф 100
R10

12

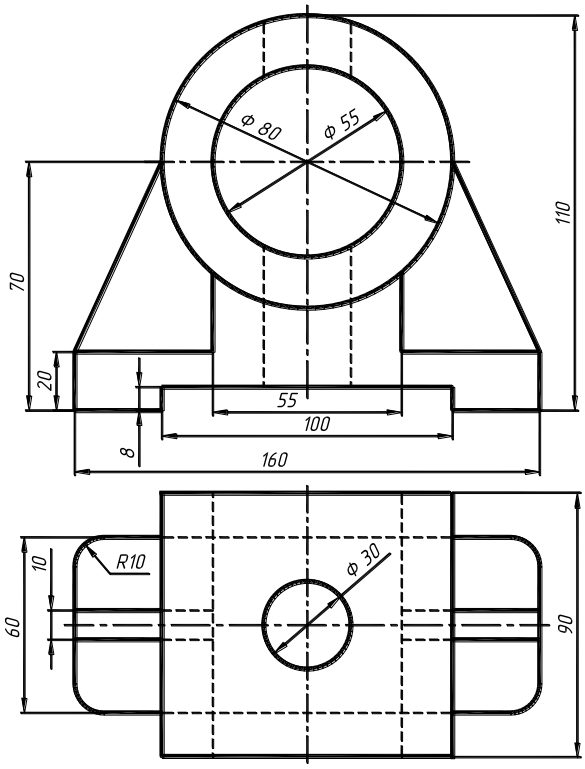
Ф 80
Ф 55
110
70
20
55
100
8
160
R10
Ф 30
10
60
90

13

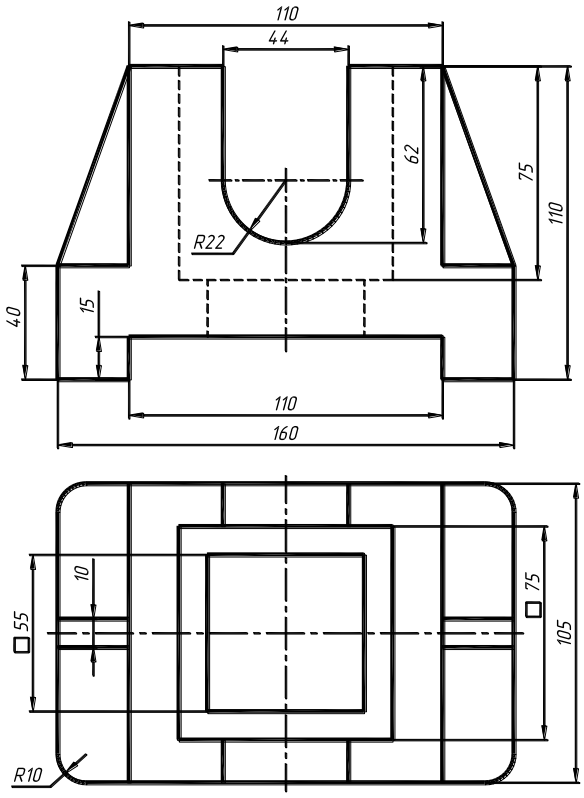
110
44
62
75
110
R22
40
15
110
160
10
55
75
105
R10

14

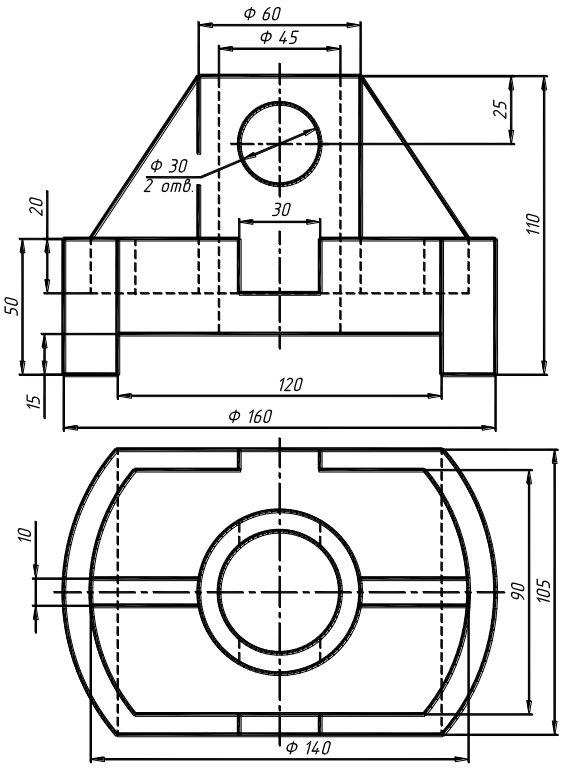
Ф 60
Ф 45
25
Ф 30
2 отв.
20
30
110
50
120
15
Ф 160
10
90
105
Ф 140

15

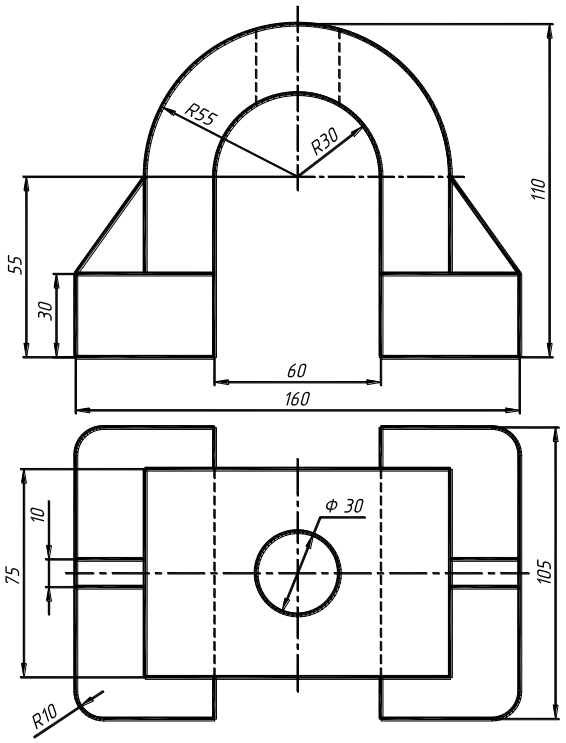
R55
R30
110
55
30
60
160
Ф 30
10
75
105
R10

16

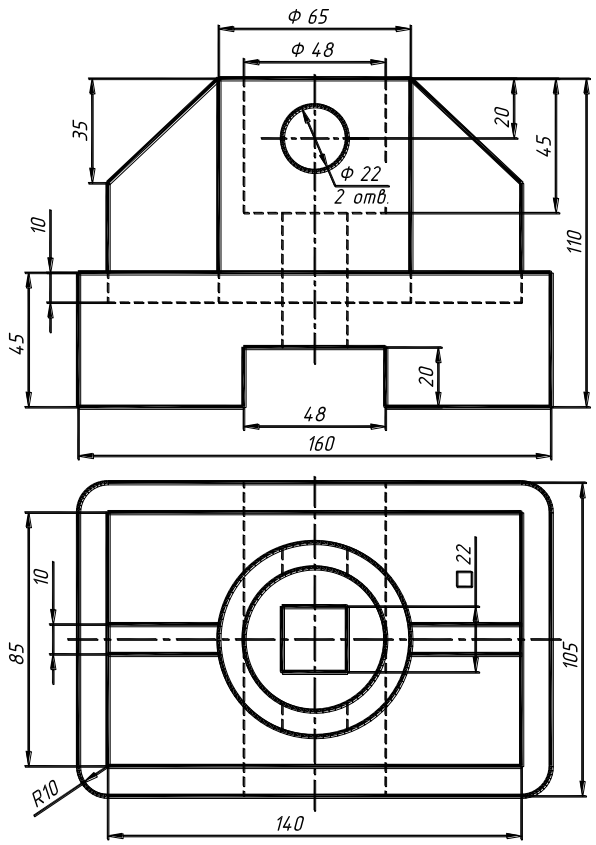
Ф 65
Ф 48
35
20
45
Ф 22
2 отв.
10
110
45
20
48
160
10
□22
85
105
R10
140

17

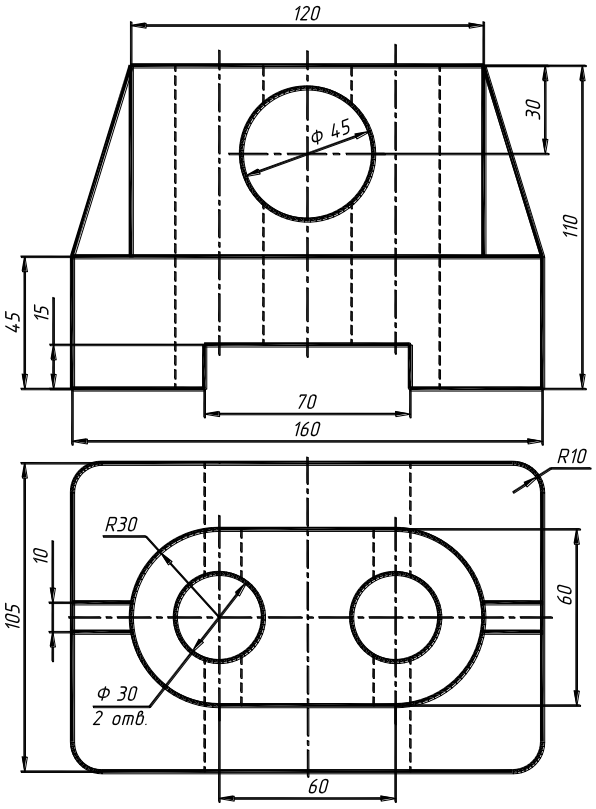
120
Ф 45
30
110
45
15
70
160
R10
R30
10
105
60
Ф 30
2 отв.
60

18

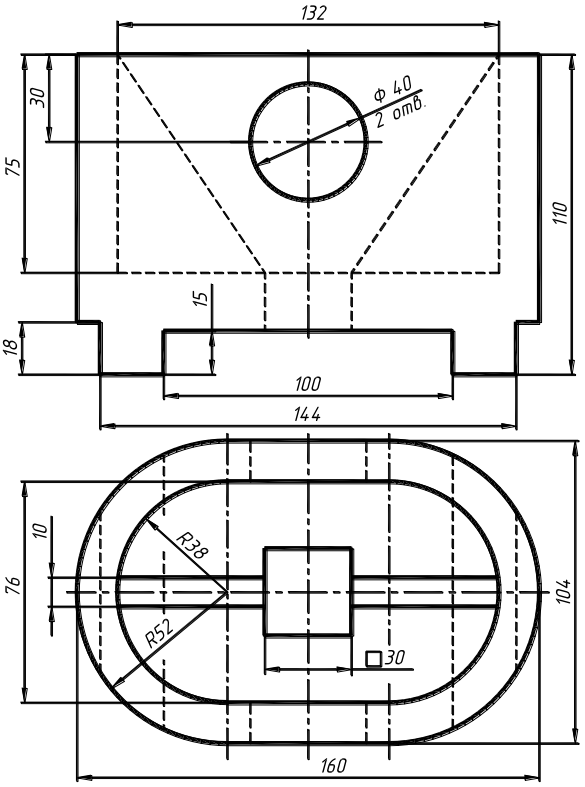
132
30
Ф 40
2 отв.
75
110
15
18
100
144
10
R38
76
104
R52
□30
160

19

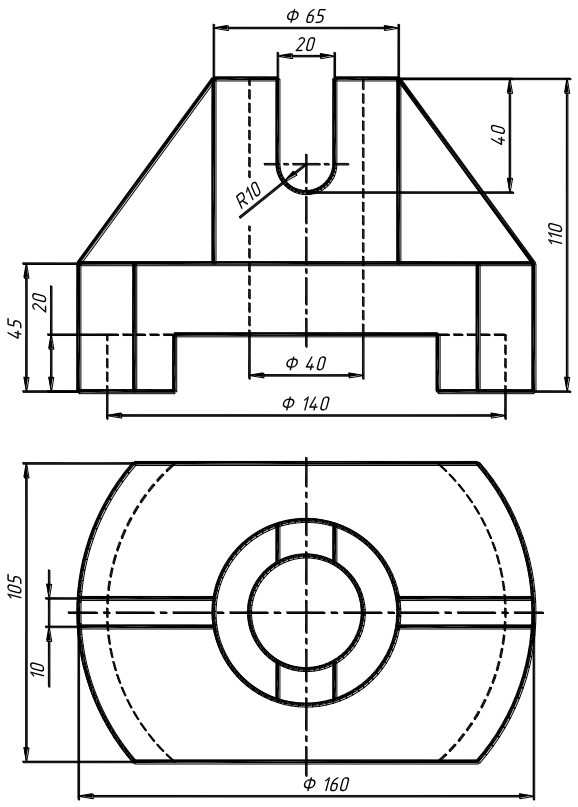
Ф 65
20
40
R10
110
45
20
Ф 40
Ф 140
105
10
Ф 160

20

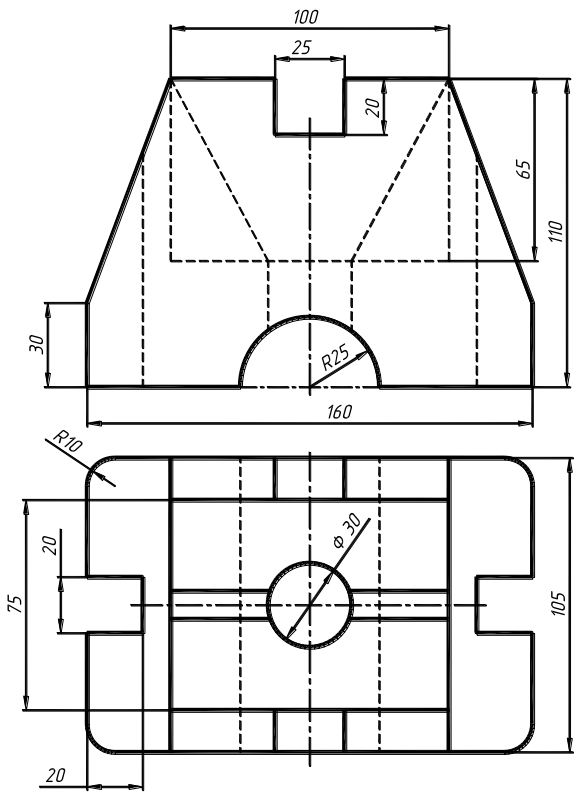
100
25
20
65
110
30
R25
160
R10
Ф 30
20
75
105
20

21

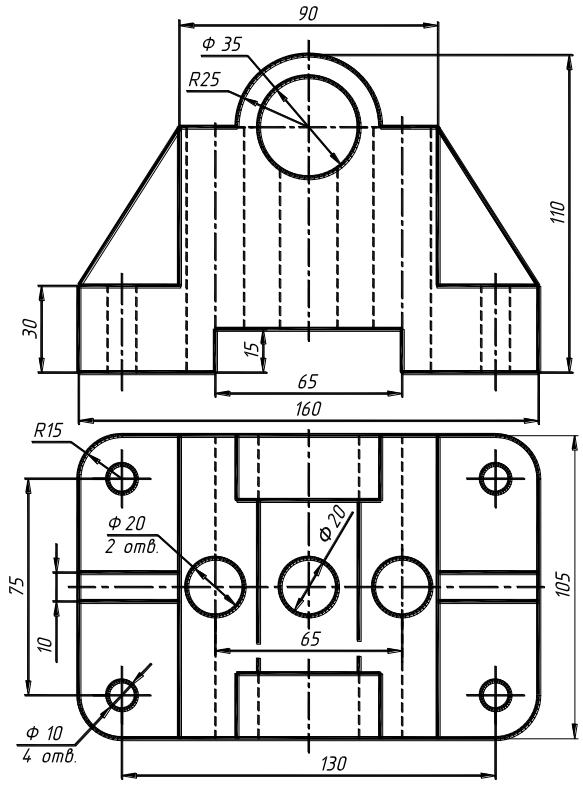
90
Ф 35
R25
110
30
15
65
160
R15
Ф 20
2 отв.
Ф 20
75
10
65
105
Ф 10
4 отв.
130

22

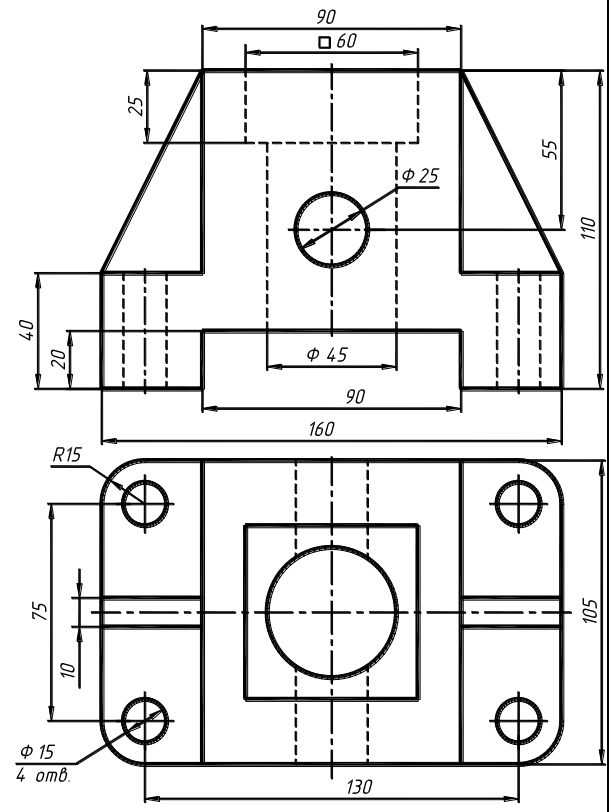
90
□ 60
25
55
Ф 25
110
40
20
Ф 45
90
160
R15
75
10
105
Ф 15
4 отв.
130

23

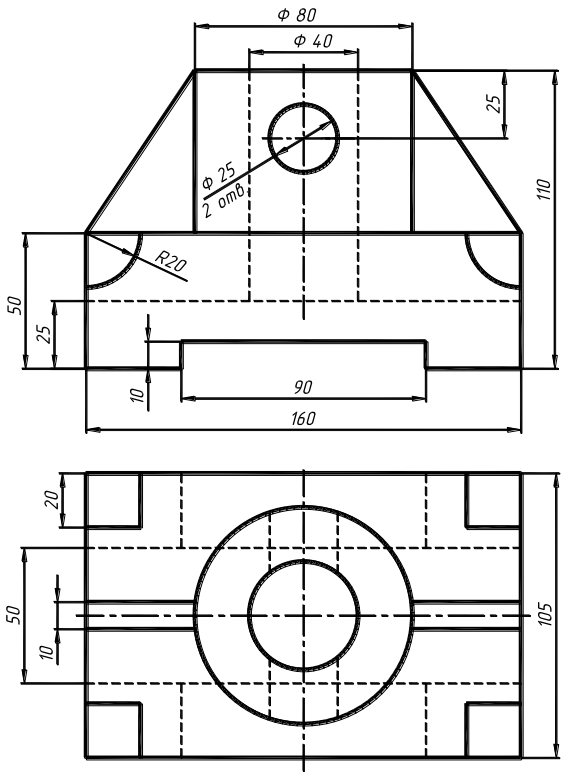
Ф 80
Ф 40
25
Ф 25
2 отв.
110
R20
50
25
10
90
160
20
50
10
105

24

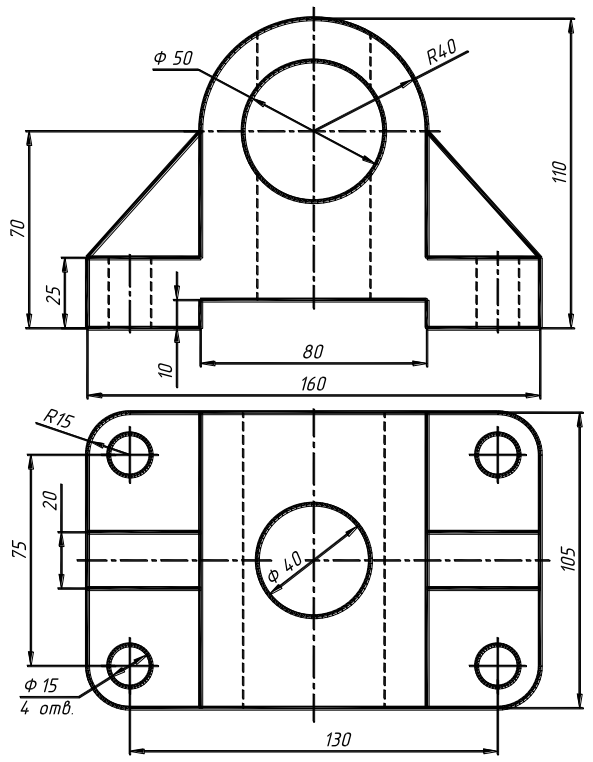
Ф 50
R40
110
70
25
10
80
160
R15
20
75
Ф 40
105
Ф 15
4 отв.
130

25

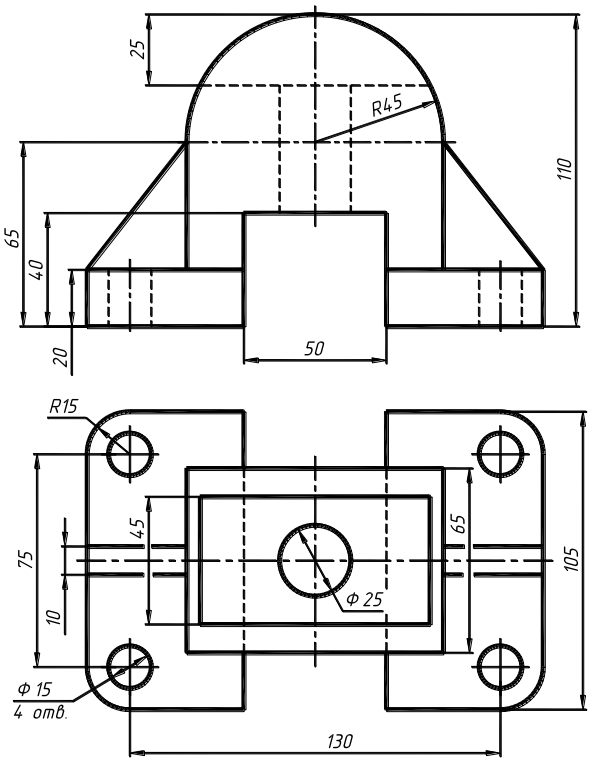
25
R45
110
65
40
20
50
R15
45
65
75
10
Ф 25
105
Ф 15
4 отв.
130

26

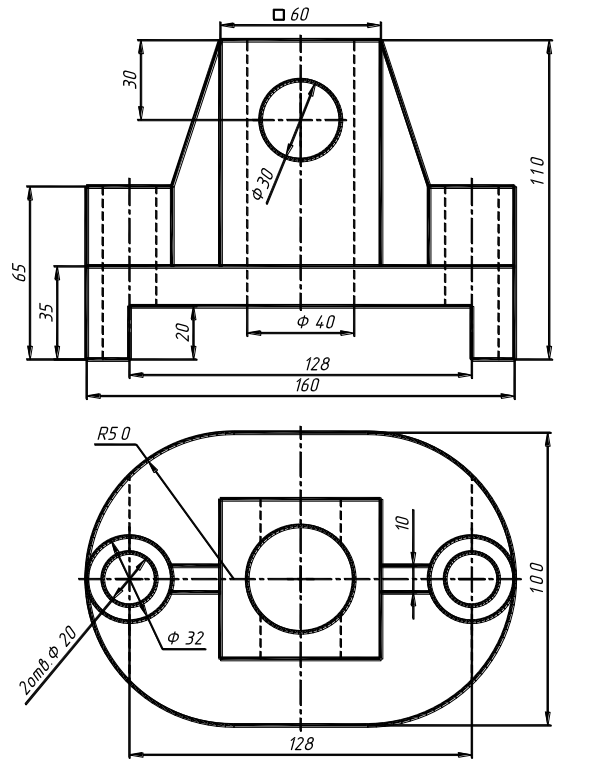
□ 60
30
Ф 30
110
65
35
20
Ф 40
128
160
R50
10
100
2отв.Ф 20
Ф 32
128

27

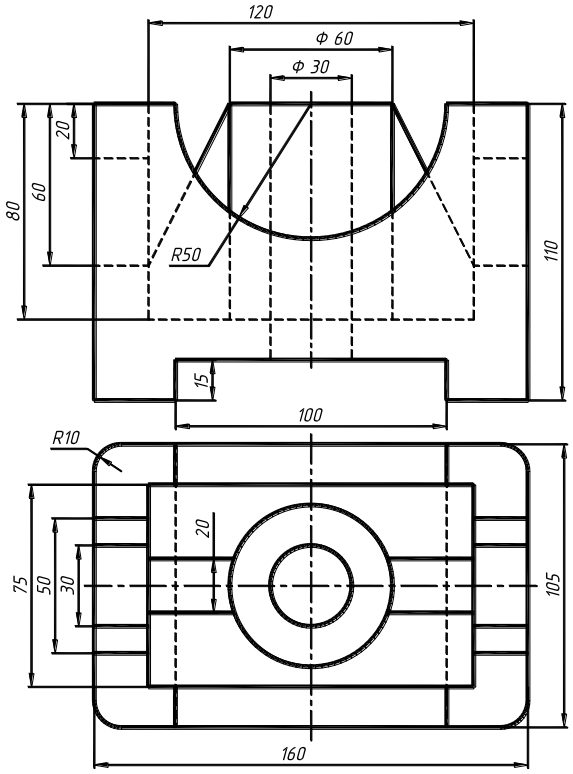
120
Ф 60
Ф 30
20
80
60
R50
110
15
100
R10
20
75
50
30
105
160

28

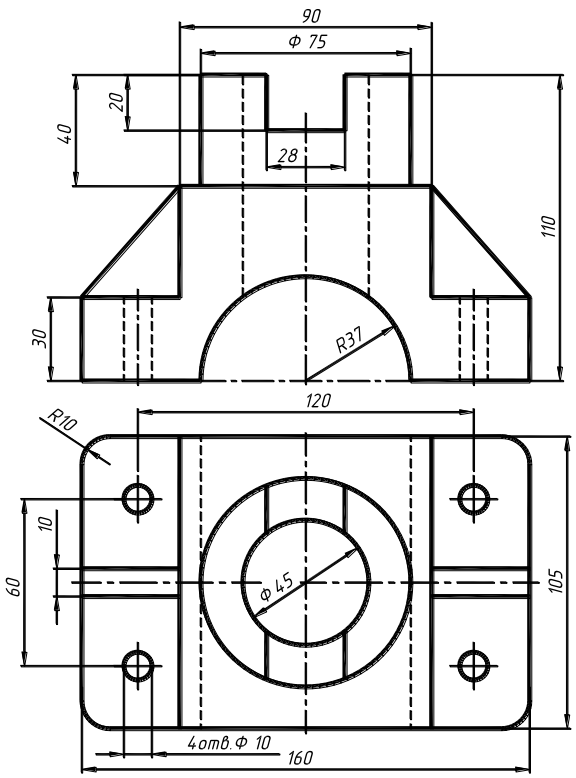
90
Ф 75
20
40
28
110
30
R37
120
R10
10
60
Ф 45
105
4отв.Ф 10
160

29

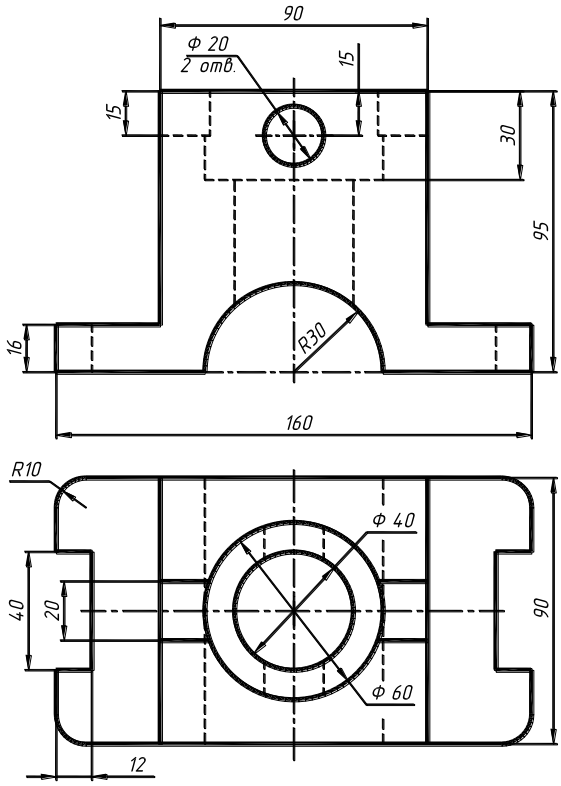
90
Ф 20
2 отв.
15
15
30
95
16
R30
160
R10
Ф 40
40
20
90
Ф 60
12

30

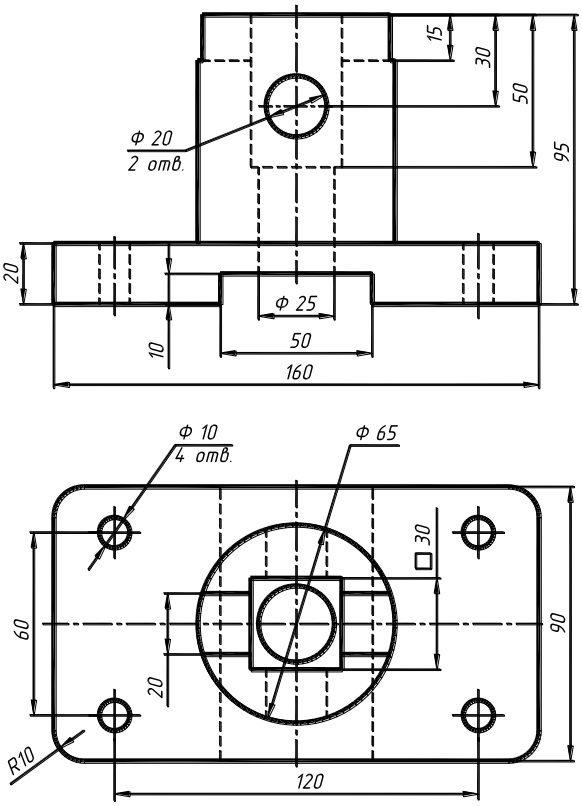
15
30
50
Ф 20
2 отв.
95
20
Ф 25
10
50
160
Ф 10
4 отв.
Ф 65
□30
60
90
20
R10
120